ĆWICZENIE 1

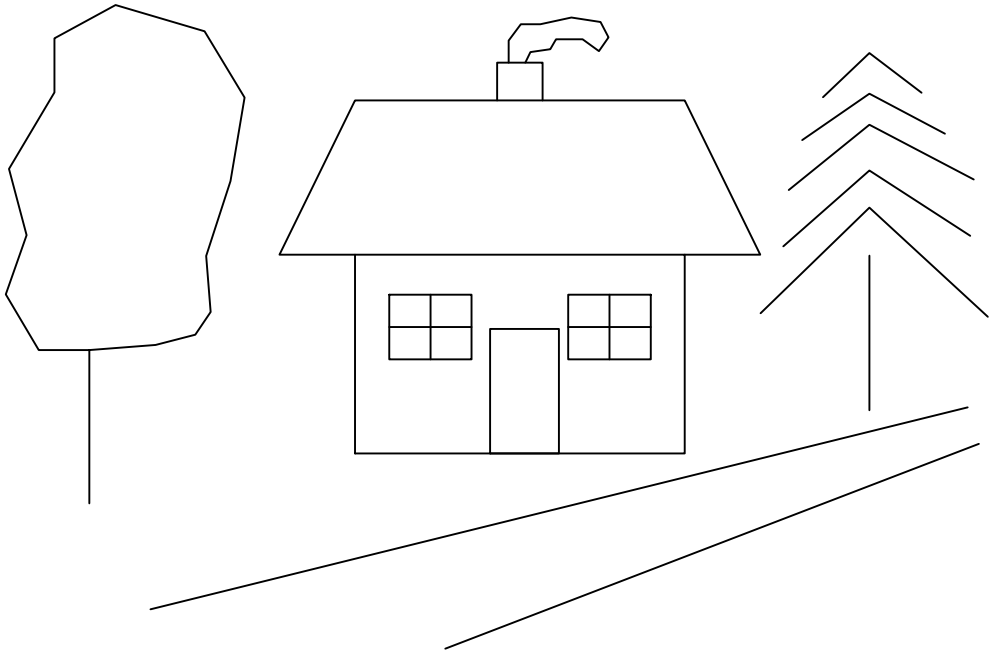

Narysuj domek i choinkę korzystając z polecenia RYSUJ-LINIA

ĆWICZENIE 2

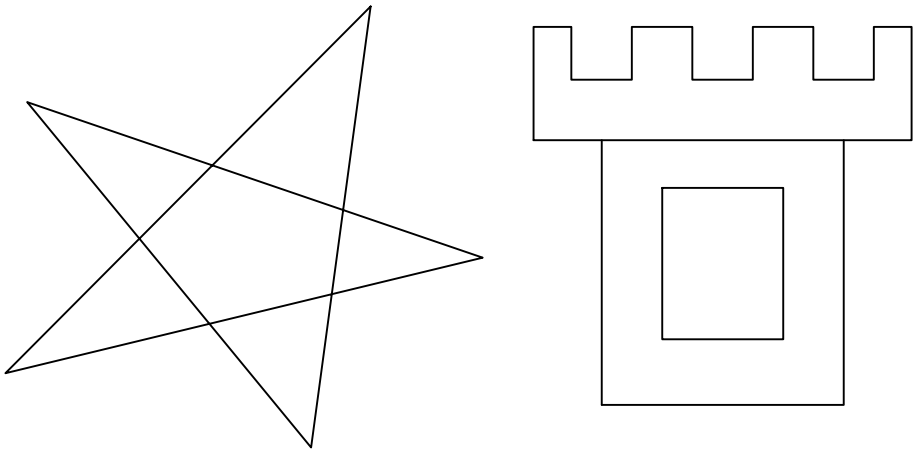

Narysuj podane figury wykorzystując przy sporządzaniu gwiazdy opcję ZAMKNIJ, a przy sporządzaniu wieży tryb linii ortogonalnych (F8) oraz opcję RYSUJ-PROSTOKĄT

ĆWICZENIE 3

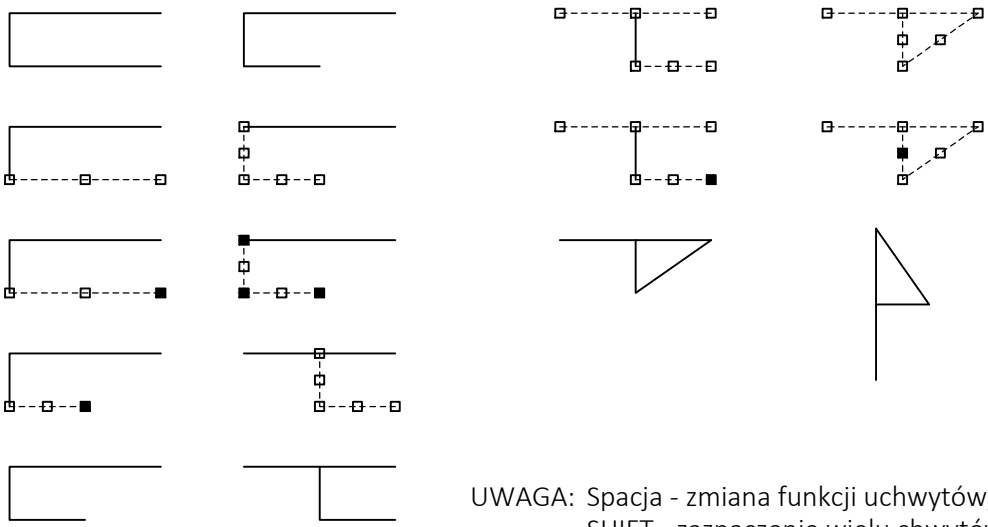

Uchwyty umożliwiają:

Rozciąganie | Przesuwanie | Edycja precyzyjna | Obracanie

UWAGA: Spacja - zmiana funkcji uchwytów,
SHIFT - zaznaczenie wielu chwytów
CTRL - likwidacja zaznaczenia uchwytów

ĆWICZENIE 4

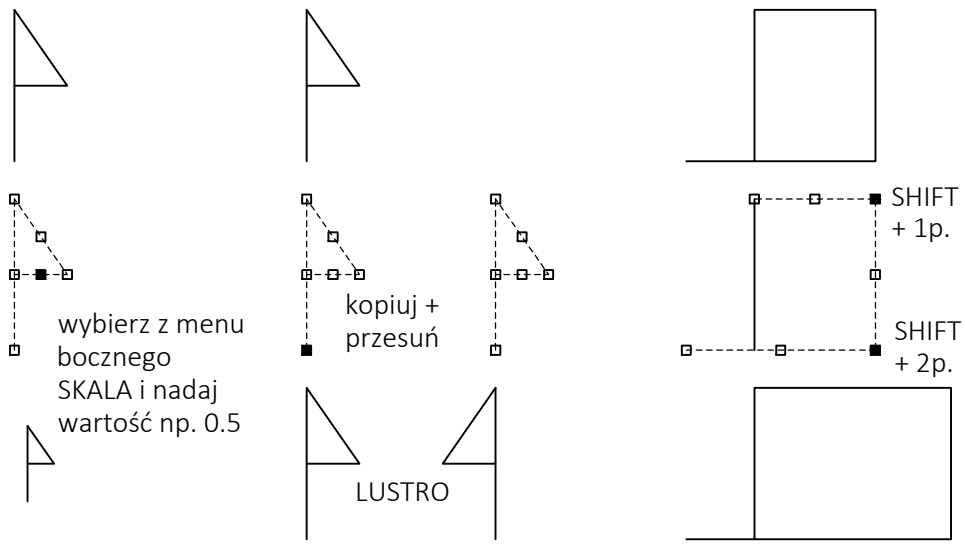

Narysuj obiekty korzystając z opcji:
MODYFIKUJ-SKALA/LUSTRO/PRZESUŃ/KOPIUJ + uchwyty

Zmiana wielkości | Odbicie lustrzane | Wybór kilku uchwytów

ĆWICZENIE 5

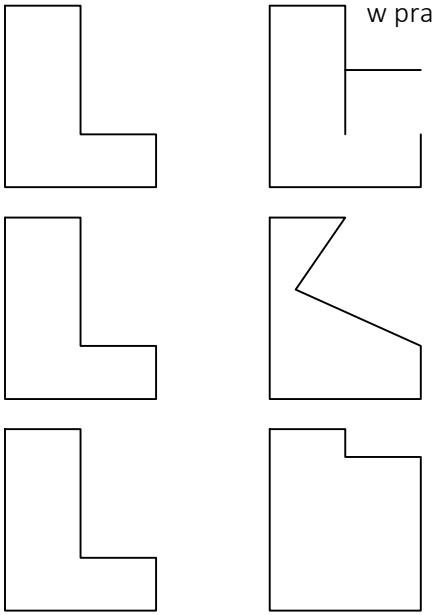

Narysuj figury w lewej kolumnie, a następnie zmodyfikuj do postaci w prawej kolumnie

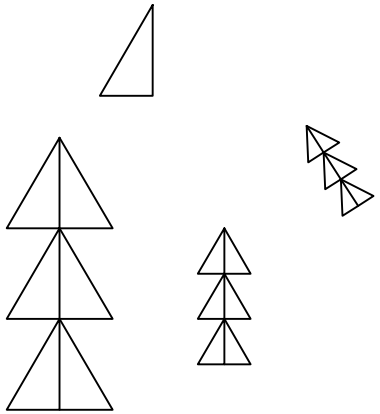

Narysuj trójkąt, a następnie dokonując modyfikacji doprowadź do poniższej postaci:

ĆWICZENIE 6

Narysuj kilka obiektów obok siebie wg. rysunku

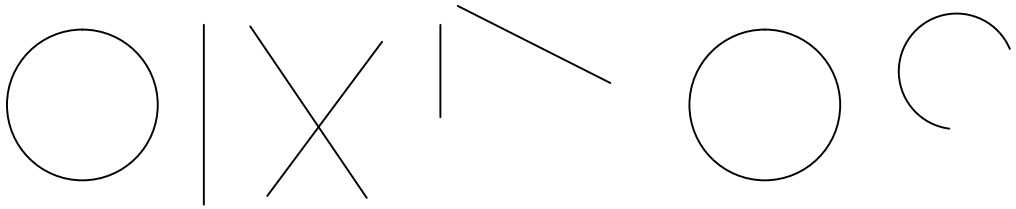

Następnie narysuj linię łamaną wykorzystując punkty charakterystyczne

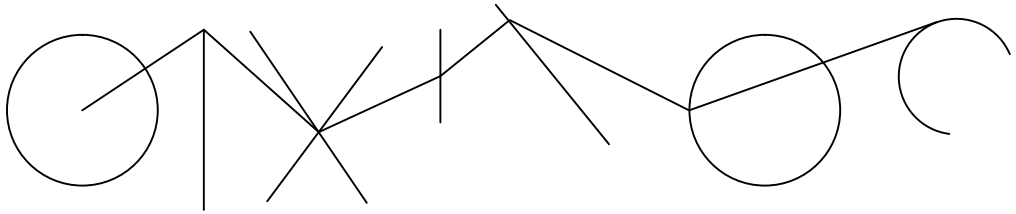

Centrum Koniec Przecięcie Symetria Prostopadły Kwadrant Styczny

ĆWICZENIE 7

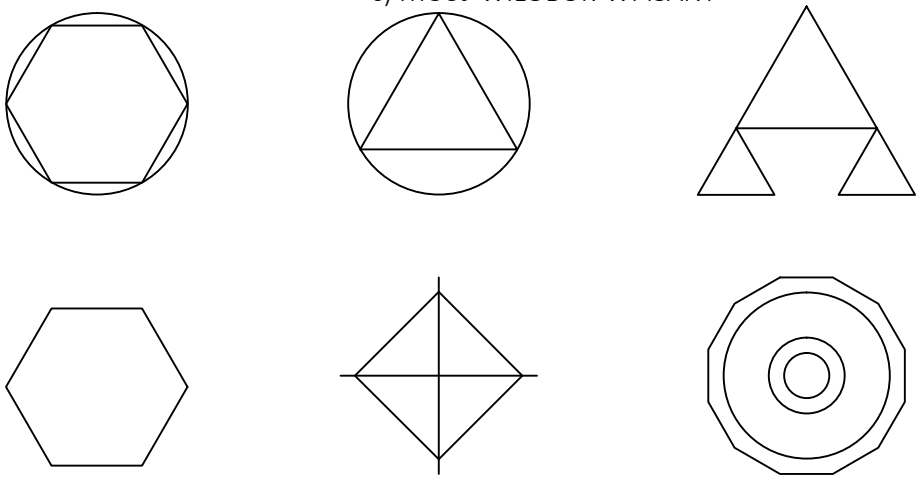

Narysuj podane figury wykorzystując opcję:
RYSUJ-WIELOBOK z następującymi możliwościami:
a) RYSUJ-WIELOBOK-BOK
b) RYSUJ-WIELOBOK-OPISANY
c) RYSUJ-WILOBOK-WPISANY

ĆWICZENIE 8

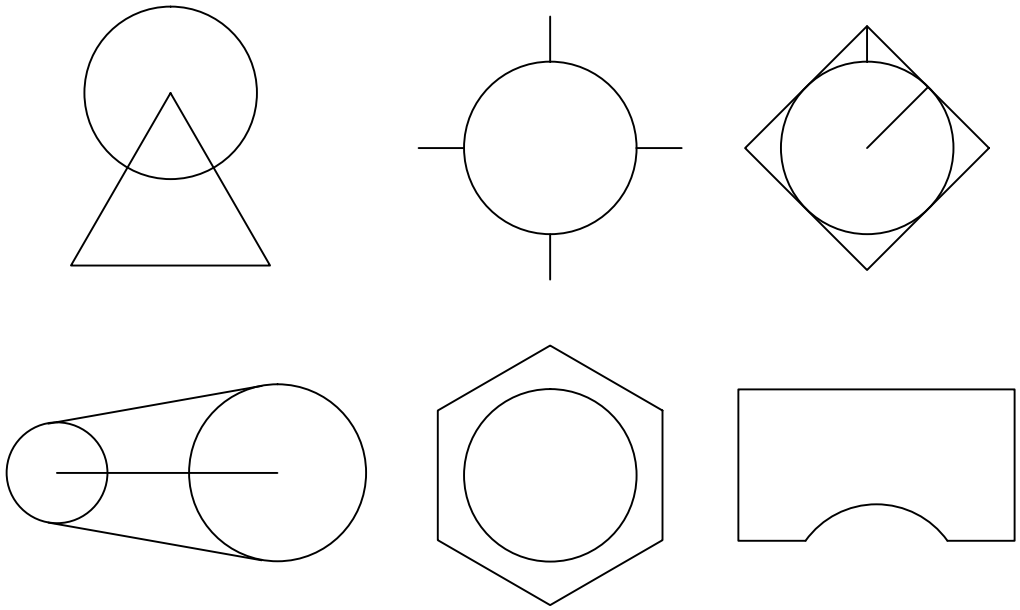

Narysuj poniższe figury wykorzystując punkty charakterystyczne

ĆWICZENIE 9

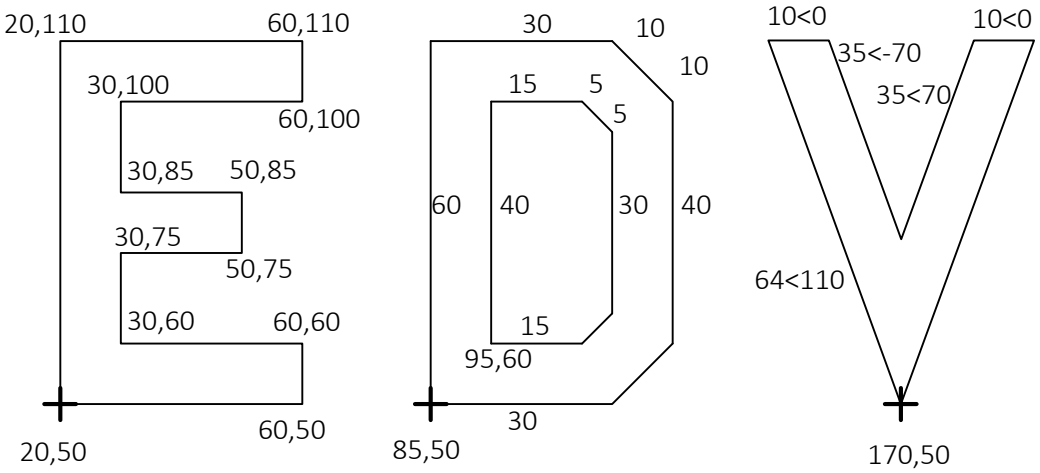

Narysuj podane litery według podanych parametrów zaczynając w punktach startowych zaznaczonych krzyżykiem wg zaleceń

a) E - wg współrzędnych bezwzględnych
b) D - wg współrzędnych prostokątnych
c) V - wg wzpółrzędnych biegunowych

Współrzędne bezwzględne odnoszą się do globalnego początku układu współrzędnych. Współrzędne prostokątne i biegunowe - komendę zaczynamy od @

ĆWICZENIE 10

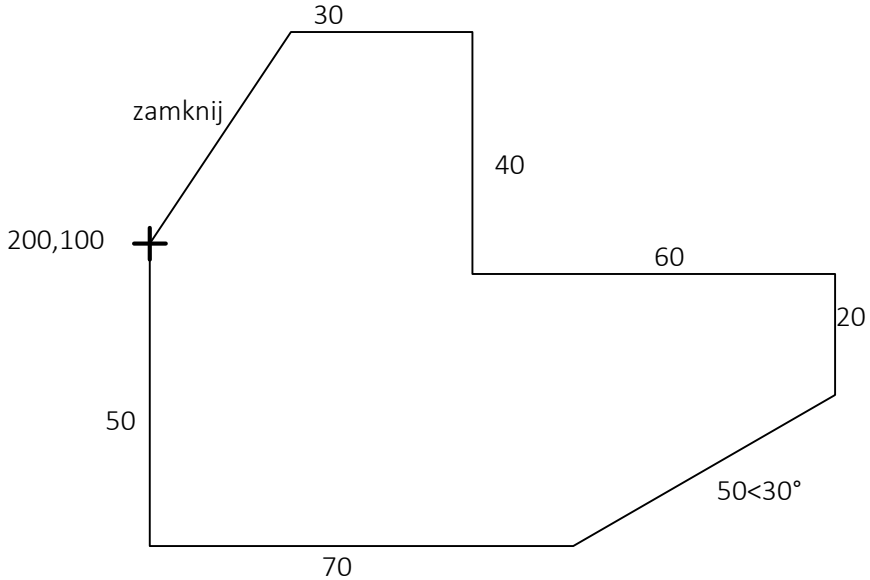

Narysuj podaną figurę o zadanych wymiarach wykorzystując współrzędne prostokątne i biegunowe zaczynając z punktu zaznoczonego krzyżykiem

ĆWICZENIE 11

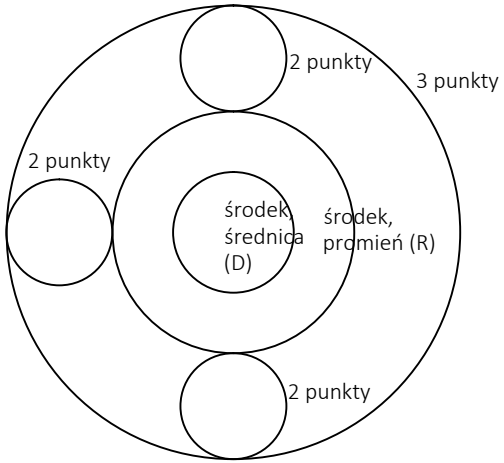

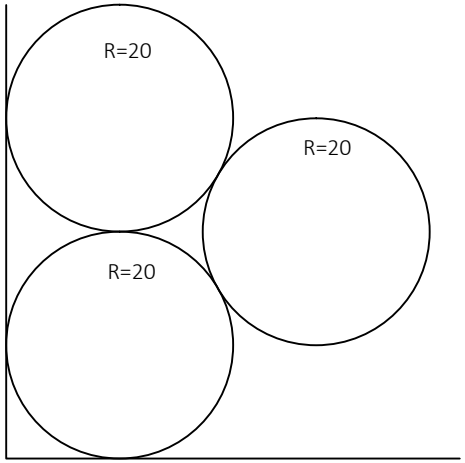

Narysuj okręgi przedstawione na rysunku wykorzystując odpowiednie opcje

styczny, styczny, promień

ĆWICZENIE 12

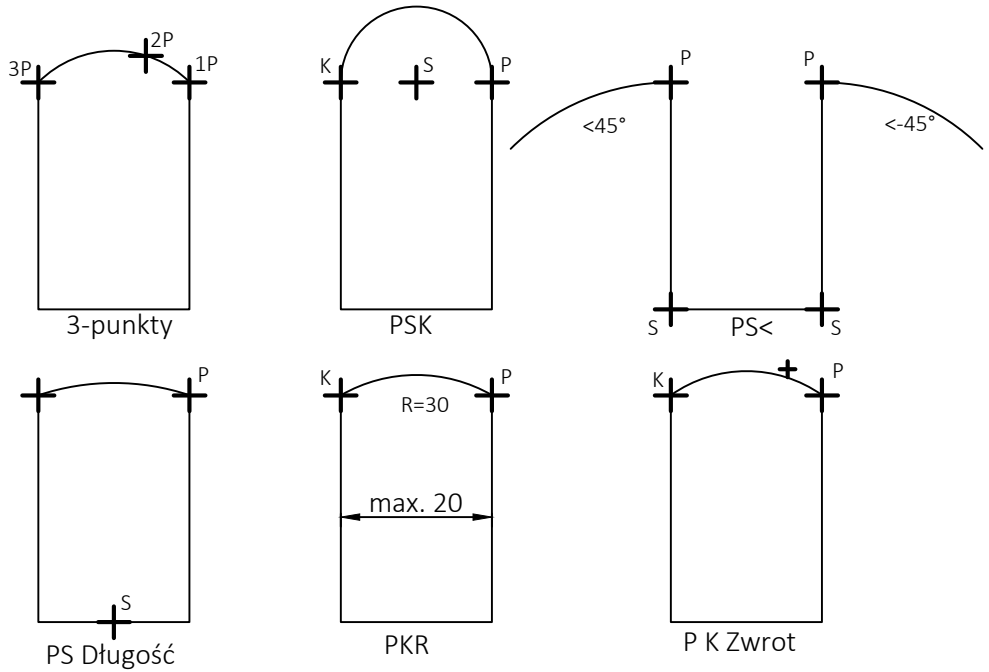

Wykreśl łuku kortzystając z odpowiednich opcji

ĆWICZENIE 13

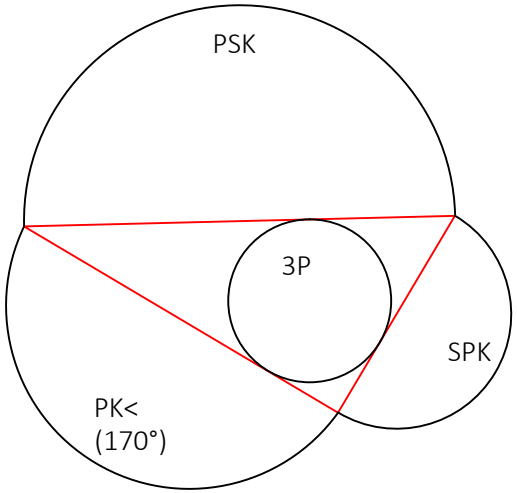

Narysuj przedstawione figury geometryczne bazując na figurach narysowanych kolorem czerwonym wykorzystując opcje OKRĄG, ŁUK

Okrąg wpisany w trójkat prostokątny narysuj wykorzystując opcję 3P, następnie spróbuj jeszcze raz korzystając z opcji styczny, styczny, styczny

ĆWICZENIE 14

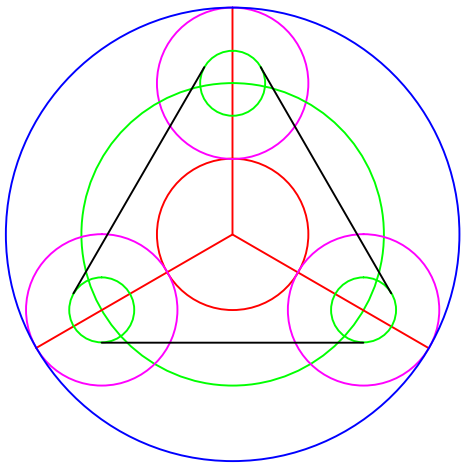

Narysuj przedstawione figury geometryczne bazując na figurach narysowanych kolorem czerwonym wykorzystując opcje OKRĄG, LINIA

1 - zielony - środek, promień
2 - fioletowy - 2P
3 - niebieski - 3P
4 - czarny - styczny

ĆWICZENIE 15

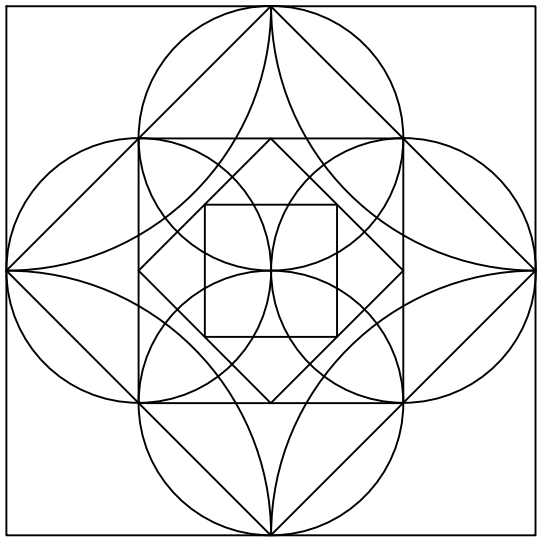

Narysuj figurę geometryczną wpisaną w kwadrat wykorzystując opcje LINIA, ŁUK, OKRĄG

ĆWICZENIE 16

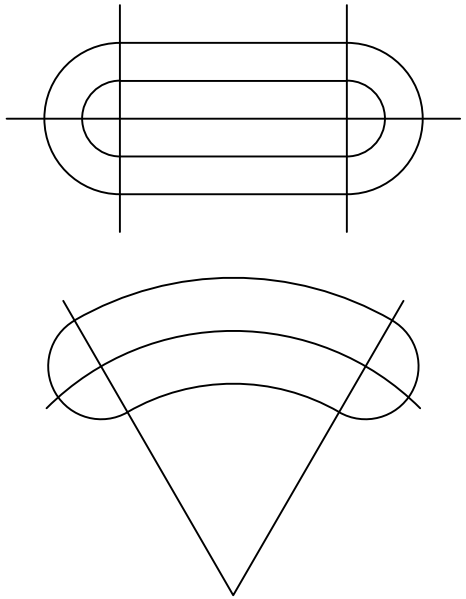

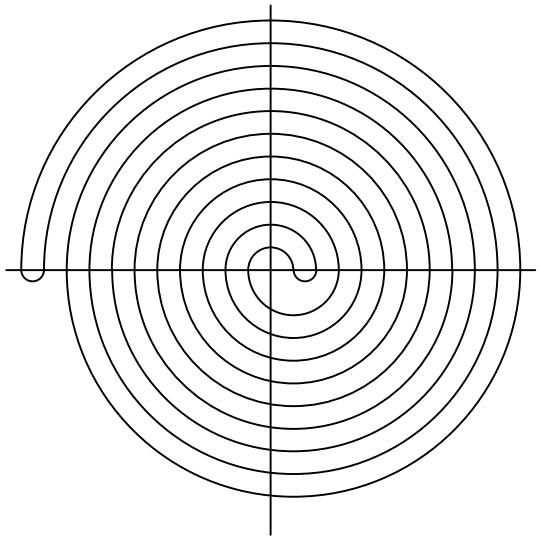

Narysuj przedstawione figury wykorzystując opcje ŁUK, LINIA

ĆWICZENIE 17

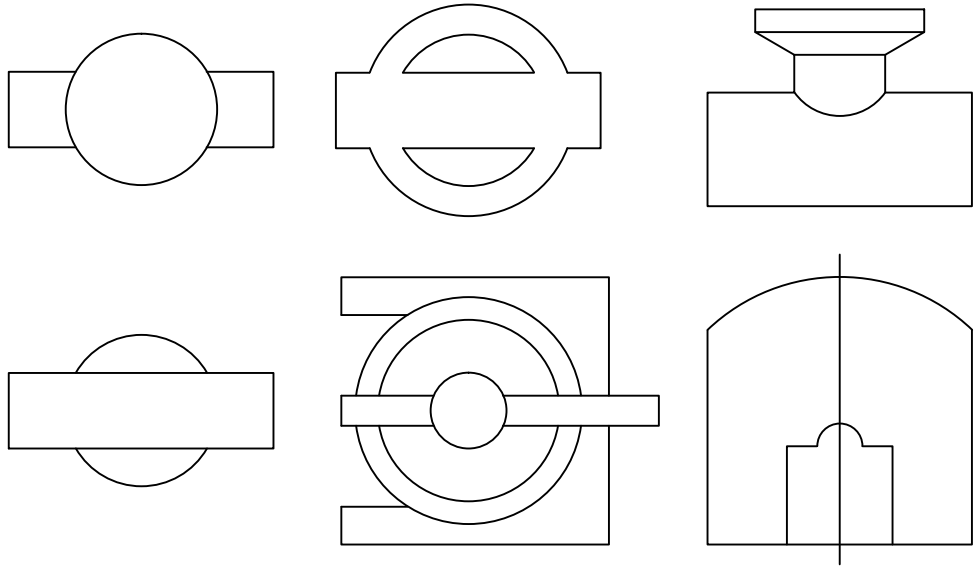

Narysuj poniższe rysunki korzystając z opcji MODYFIKUJ (utnij, wydłuż, przesuń)

ĆWICZENIE 18

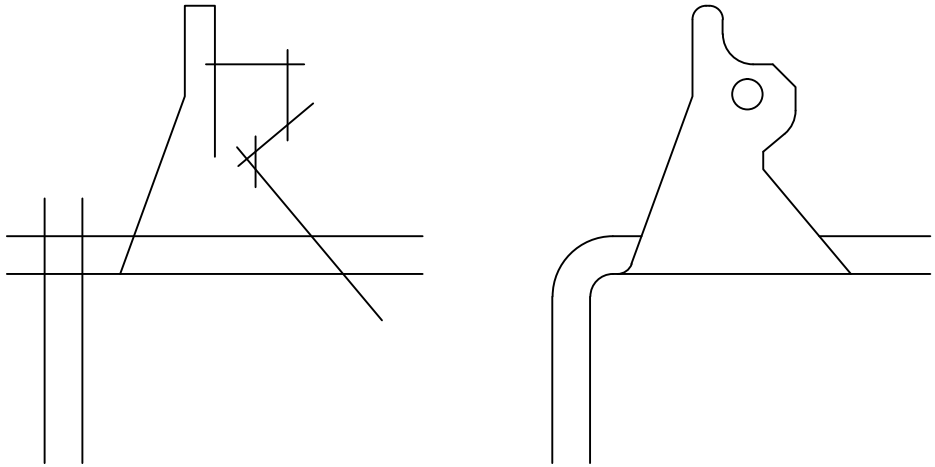

W oparciu o rysunek z lewej strony narysuj obiekt przedstawiony z prawej strony korzystając z opcji:

a) MODYFIKUJ - ZAOKRĄGLAJ-PROMIEŃ

b) MODYFIKUJ-ZAOKRĄGLAJ- PROMIEŃ 0

c) MODYFIKUJ-FAZUJ

d) inne znane polecenia

ĆWICZENIE 19

Narysuj obiekt przedstawiony w praym dolnym rogu wykorzystując polecenie MODYFIKUJ-ODSUNIĘCIE

1.

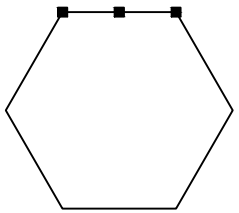

RYSUJ-WIELOBOK

2.

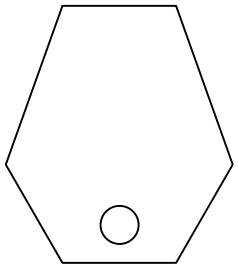

Za pomocą uchwytów rozciągnij6-kąt

3.

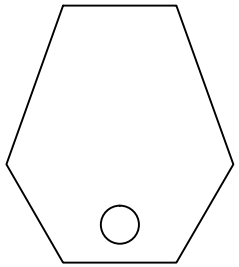

RYSUJ-OKRĄG

4.

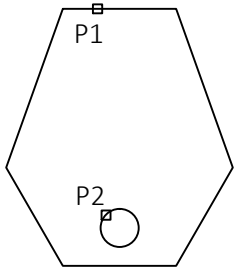

MODYFIKUJ-ODSUNIĘCIE przez punkt: P1/centrum P2

5.

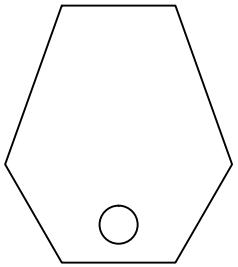

Postać obiektu po pkt. 1-4

6.

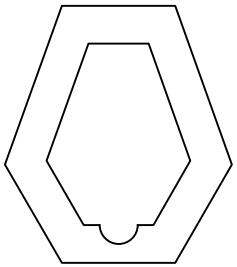

MODYFIKUJ-UTNIJ

ĆWICZENIE 20

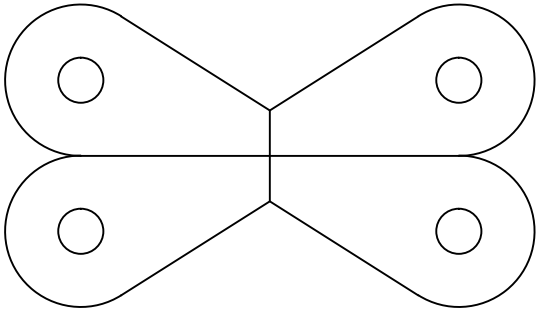

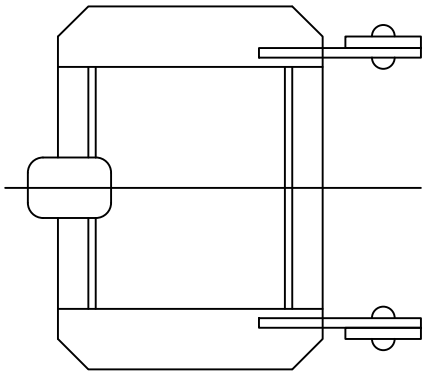

Narysuj obiekty korzystając z opcji: MODYFIKUJ-LUSTRO

ĆWICZENIE 21

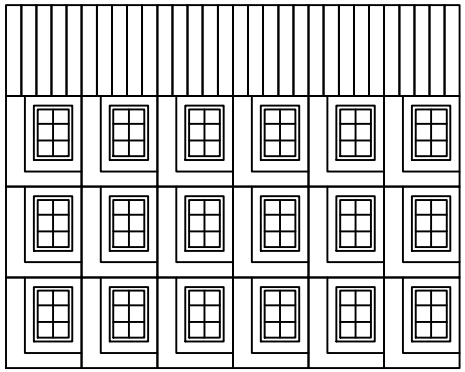

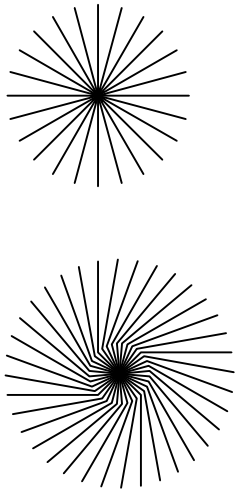

Narysuj przedstawione obiekty korzystając z polecenia MODYFIKUJ-SZYK-Prostokątny/Biegunowy

ĆWICZENIE 22

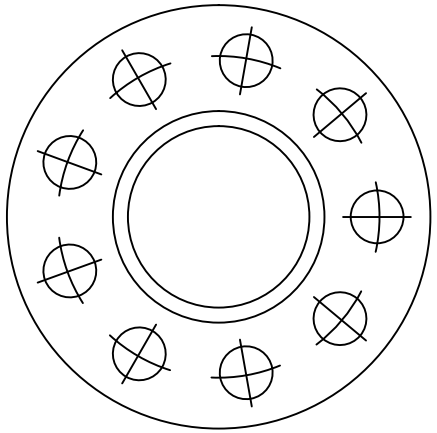

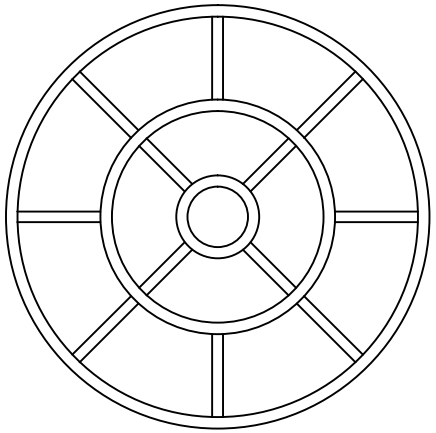

Narysuj przedstawione obiekty korzystając z polecenia MODYFIKUJ-SZYK-Biegunkowy

ĆWICZENIE 23

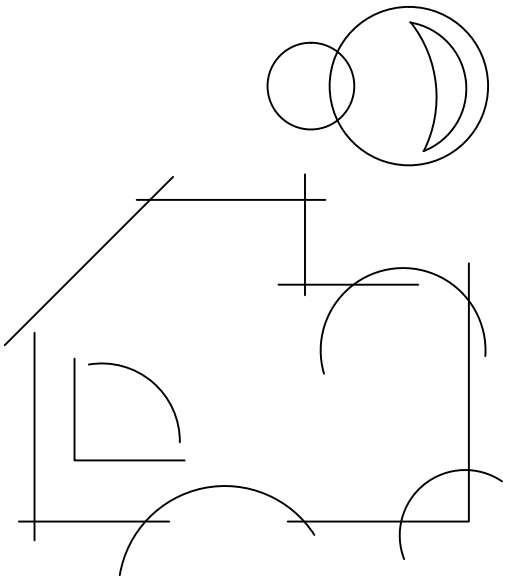

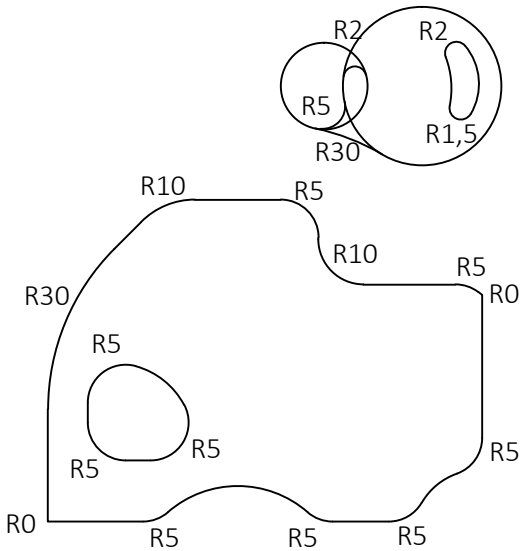

Narysuj obiekty tak jak po lewej stronie, a następnie przekształć je w postać po prawej używając polecenia MODYFIKUJ-ZAOKRĄGLAJ

ĆWICZENIE 24

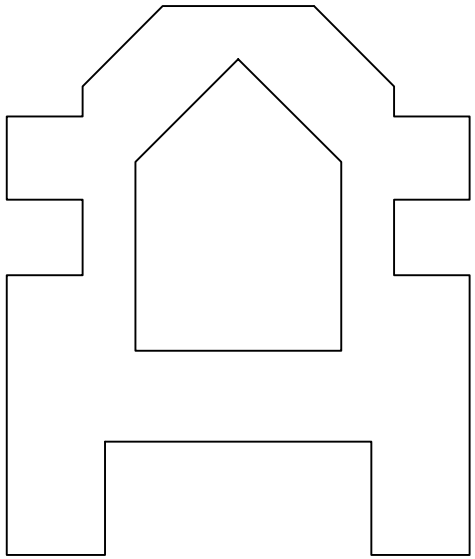

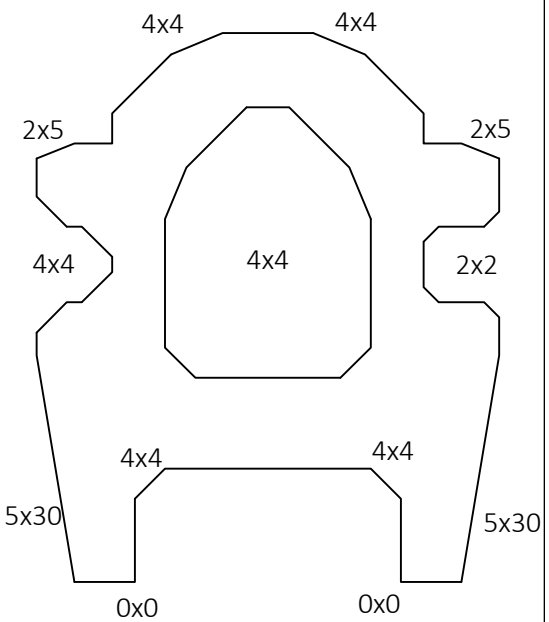

Narysuj obiekt a następnie sfazuj krawędzie poleceniem MODYFIKUJ-FAZUJ wg. rys. z prawej strony

ĆWICZENIE 25

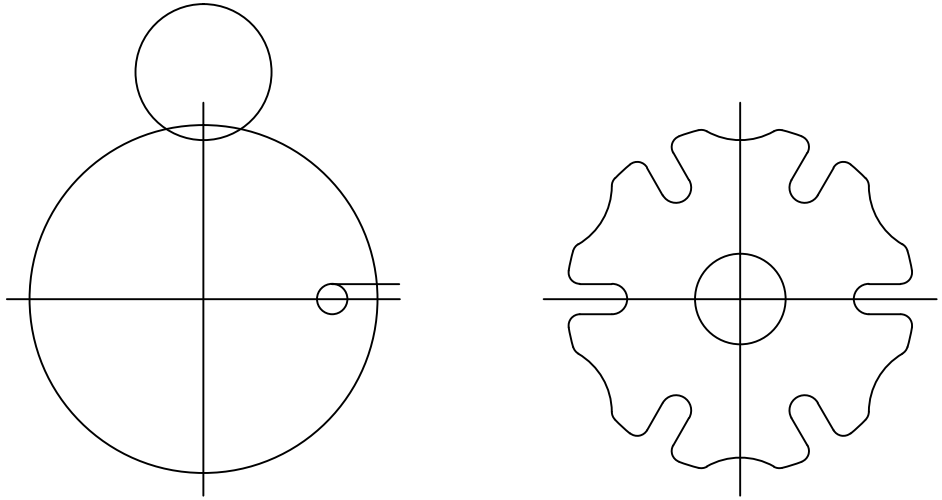

Narysuj obiekt jak po prawej stronie bazując na rys. po lewej stronie stosując polecenia:
MODYFIKUJ-SZYK/LUSTRO/ZAOKRAGLAJ

ĆWICZENIE 26

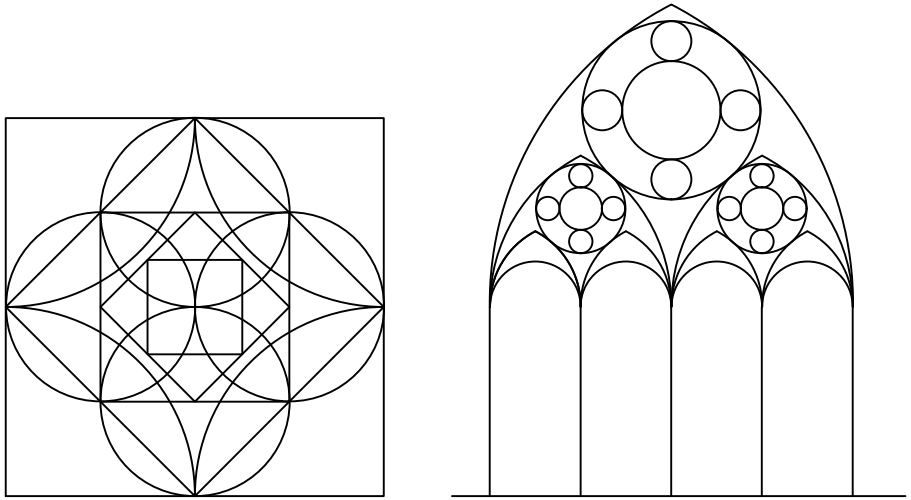

Narysuj przedstawione obiekty korzystając z punktów charakterystycznych

ĆWICZENIE 27

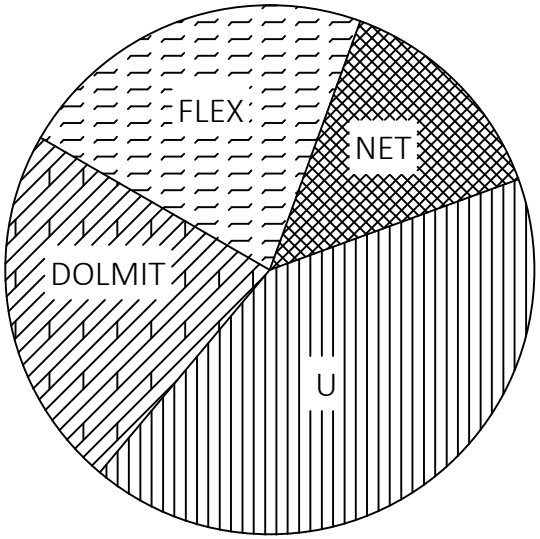

Narysuj podany obiekt stosując opcję RYSUJ-KRESKUJ

ĆWICZENIE 28

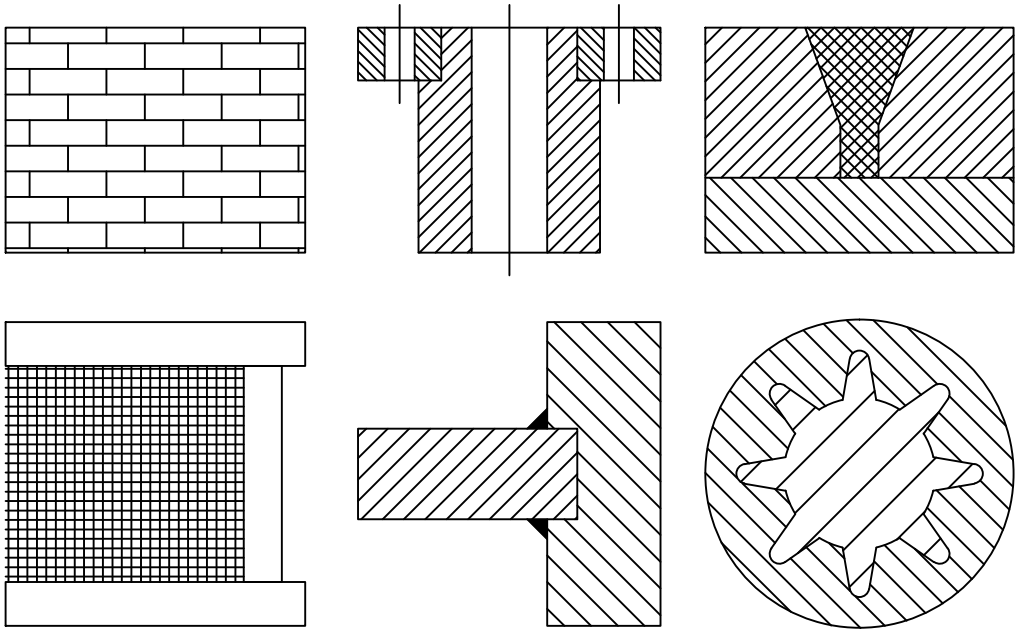

Narysuj przedstawione obiekty stosując polecenie RYSUJ-KRESKUJ

ĆWICZENIE 29

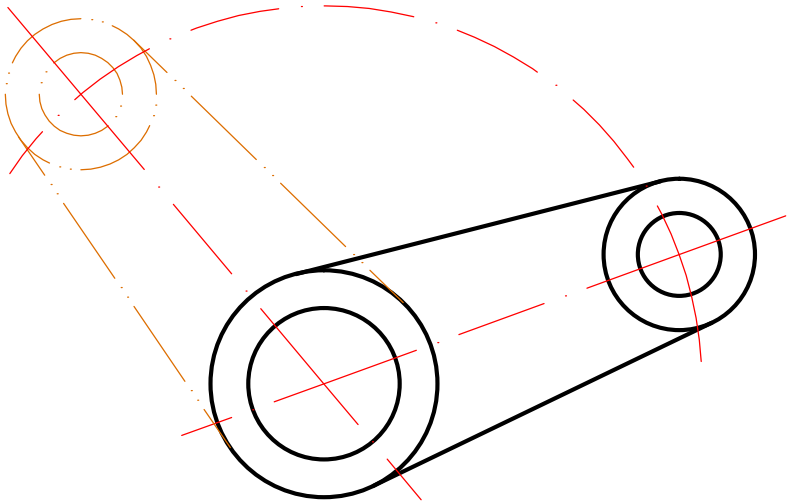

Narysuj obiekt wykorzystując polecenia:
a) WARSTWY-NOWA WARSTWA/OSIE/LINIE GRUBE

ĆWICZENIE 30

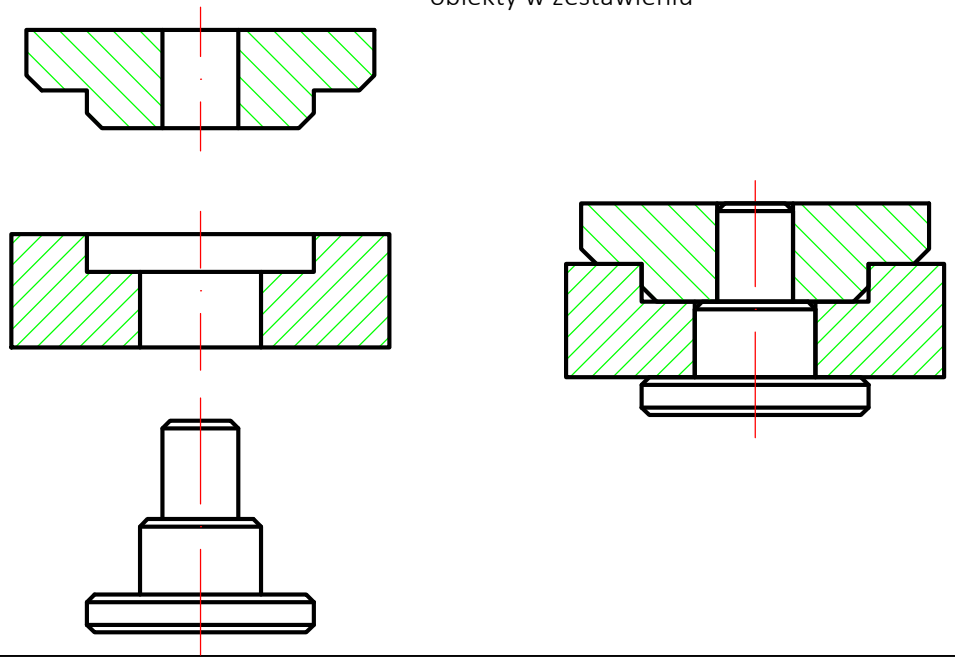

Narysuj trzy obiekty przedstawione z lewej strony a następnie bazując na tych obiektach narysuj obiekty w zestawieniu

ĆWICZENIE 31

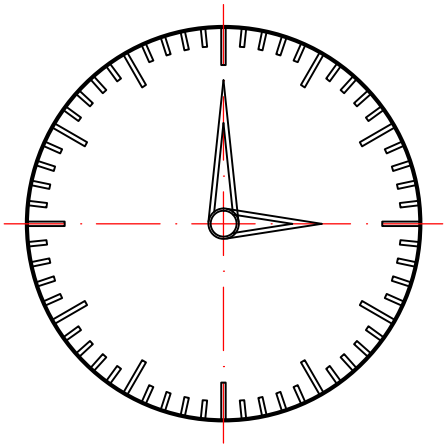

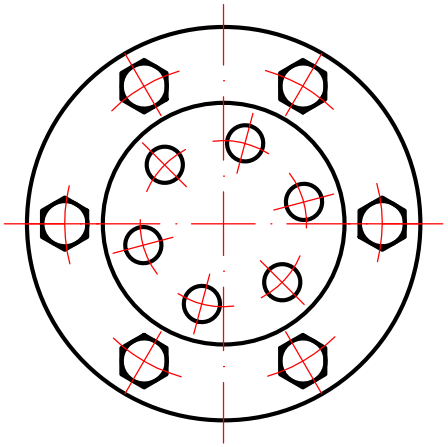

Narysuj poniższe obiekty korzystając z polecenia MODYFIKUJ-SZYK biegunowy

ĆWICZENIE 32

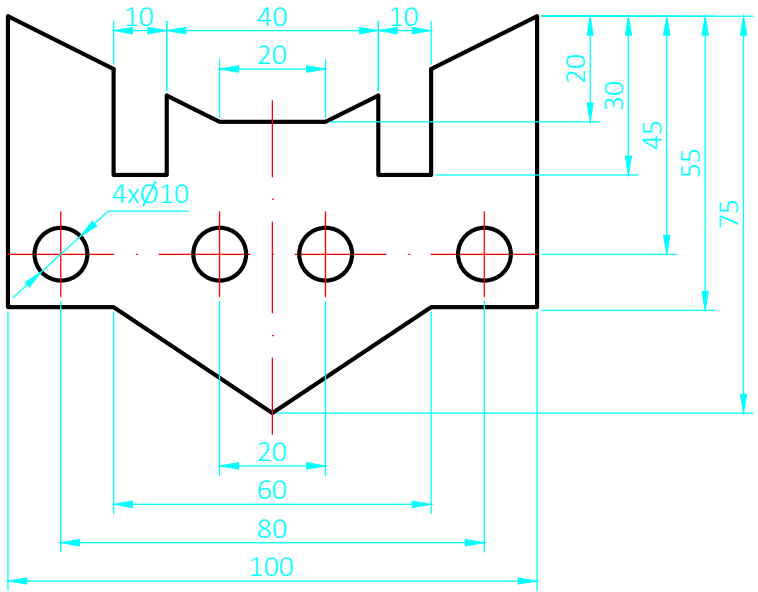

Narysuj obiekt wg.rysunku, poczym go zwymiaruj

ĆWICZENIE 33

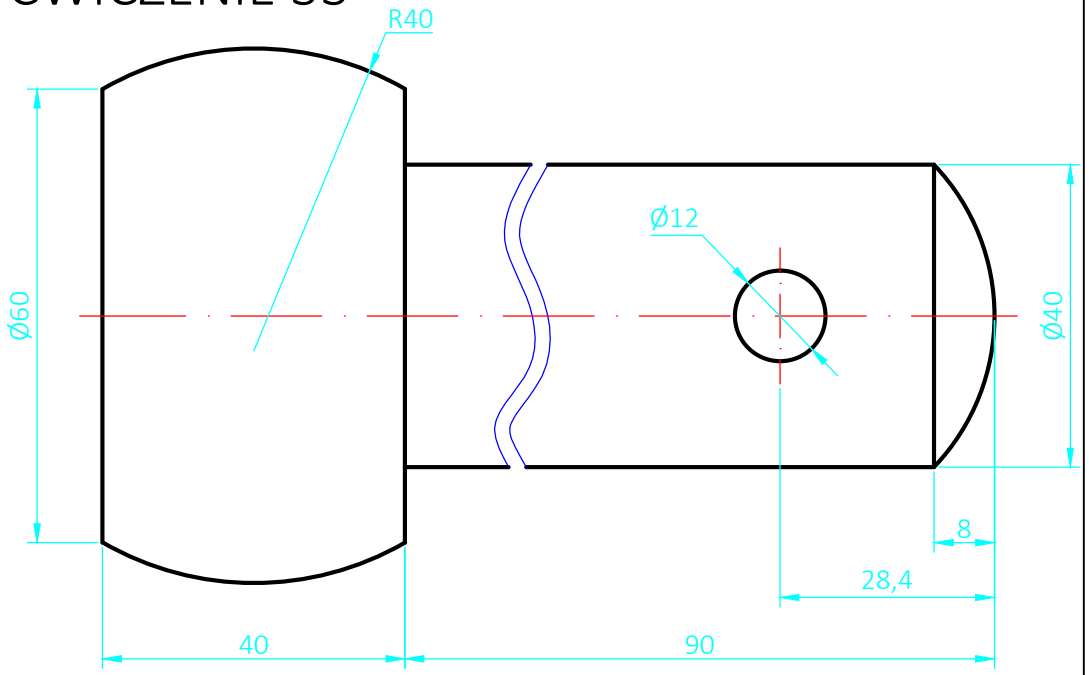

Narysuj obiekt według rysunku i go zwymiaruj

ĆWICZENIE 34

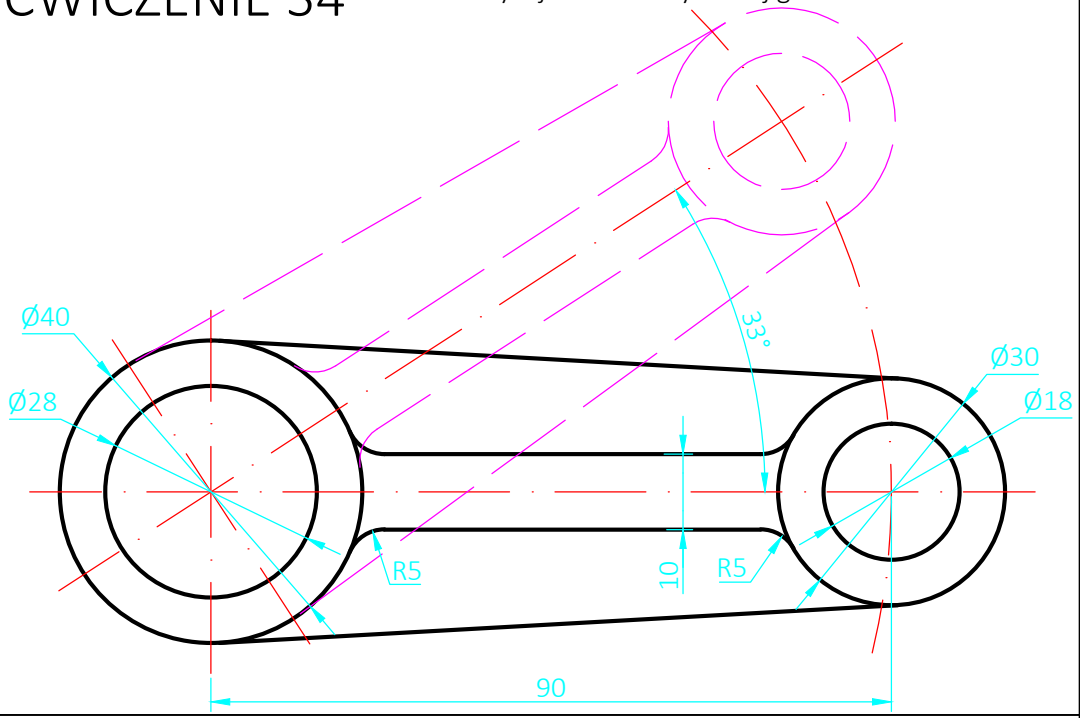

Narysuj obiekt i zwymiaruj go

ĆWICZENIE 35

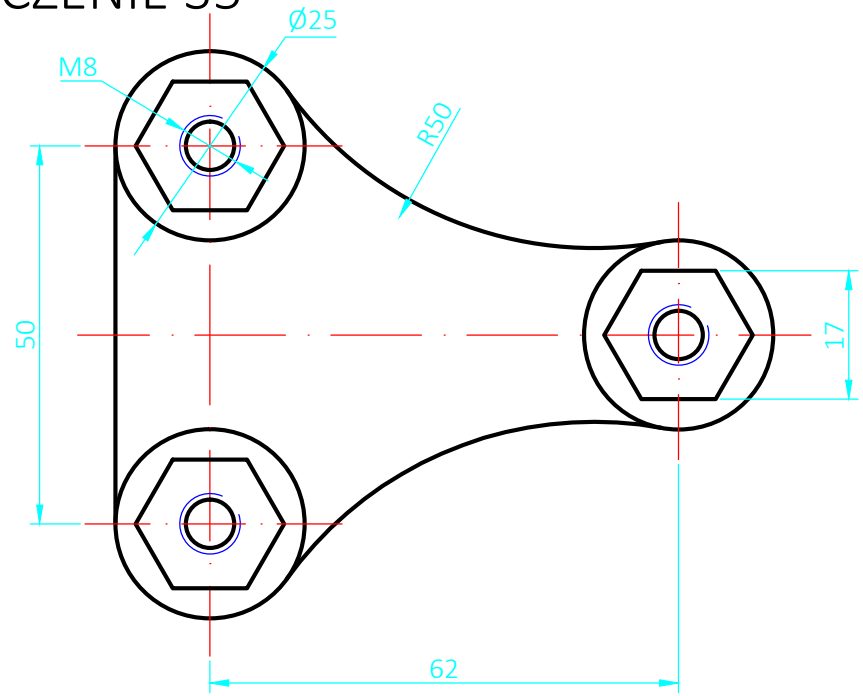

Narysuj obiekt i zwymiaruj go

ĆWICZENIE 36

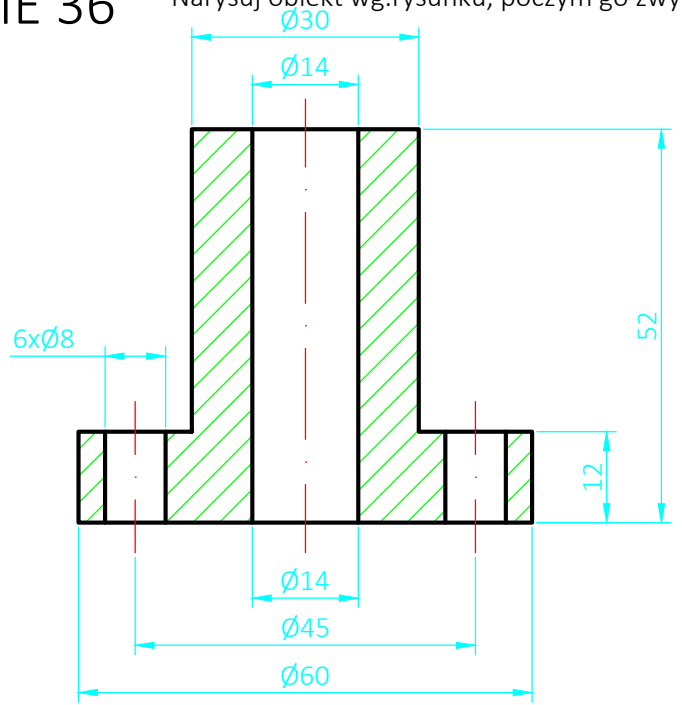

Narysuj obiekt wg.rysunku, poczym go zwymiaruj